1.3 Diagrammen

Inleiding

Nadat de gegevens geordend zijn in een tabel, kun je deze ook grafisch verwerken. Een figuur is vaak gemakkelijker te lezen en is toegankelijker voor de lezer. Maar welk type diagram kun je nu het beste gebruiken? Het begrip **diagram** is een zeer algemeen begrip; er is dus heel veel keuze.

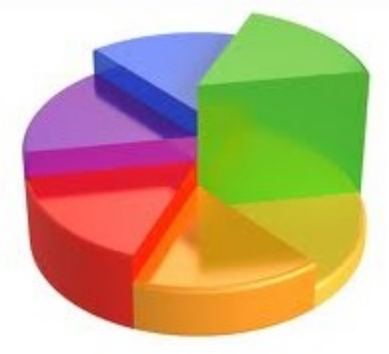

Figuur 1

Je leert in dit onderwerp

- verschillende soorten diagrammen te tekenen en af te lezen: staafdiagram, histogram, cirkeldiagram, steelbladdiagram, lijndiagram, frequentiepolygoon, cumulatief frequentiepolygoon, Lorenzcurve;
- een keuze te maken uit de genoemde diagrammen om je onderzoeksgegevens te verwerken.

Voorkennis

- statistische begrippen, zoals steekproef, absolute, relatieve en somfrequentie en proportie;
- gegevens in een frequentietabel (zowel met absolute als met relatieve frequenties) verwerken.

Verkennen

Opgave V1

Zoek op internet vier verschillende afbeeldingen van diagrammen. Bijvoorbeeld met de zoekwoorden diagram, graph en chart (voor Engelstalige sites). Geef bij elk diagram aan welk verhaal het vertelt. Die informatie vind je mogelijk in de kop van het artikel.

Uitleg

Een diagram is een grafische voorstelling van de (relatieve) frequenties van een statistische variabele.

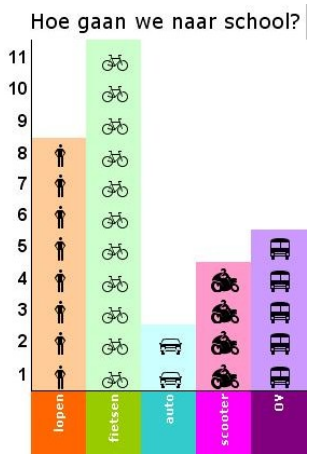

Figuur 2 beelddiagram

Dit beelddiagram laat de frequenties van de kwalitatieve variabele *vervoersmiddel* zien. Deze variabele zie je verder nog in de vorm van een staafdiagram, een lijndiagram en een cirkeldiagram. Bij het maken van een cirkeldiagram reken je de frequenties om naar een sectorhoek. Dat doe je door de relatieve frequentie te vermenigvuldigen met 360°.

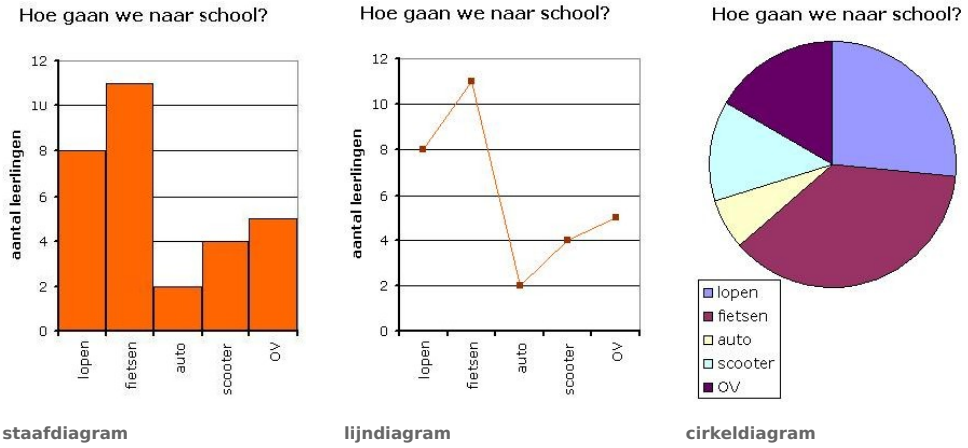

Figuur 3

Een histogram is een bijzonder staafdiagram. Je gebruikt het histogram alleen voor een continue kwantitatieve variabele. Bijvoorbeeld bij de lengtes van meisjes uit 4 havo. De horizontale as is dan een getallenlijn.

Een lijndiagram of frequentiepolygoon (polygoon = veelhoekig) ontstaat door in een histogram de middens van de bovenkanten van de staven te verbinden met lijnstukken en daarna de staven te verwijderen.

Een cumulatief frequentiepolygoon ontstaat uit een histogram van somfrequenties. Daarvoor verbind je de rechterbovenkanten van de staven.

Bij een diagram van een continue variabele en bij een diagram met een klassenindeling zet je de klassengrenzen links en rechts van de punt of de staaf. Anders (dus bij een discrete variabele zonder klassenindeling) staan de waarnemingsgetallen midden onder de punten of staven.

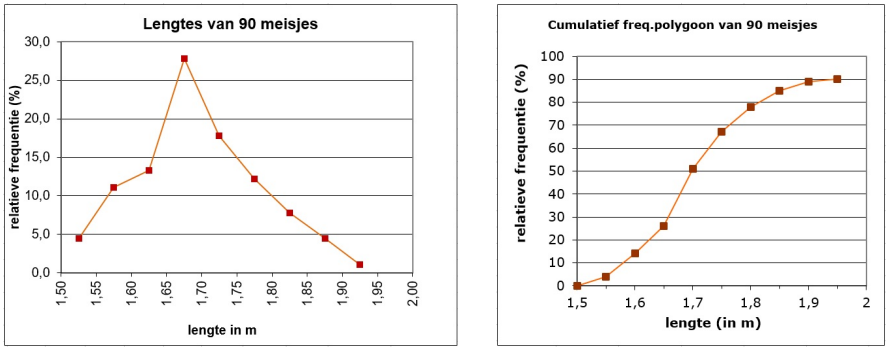

Figuur 4

Opgave 1

Bekijk in de **Uitleg** de vier verschillende soorten diagrammen met de manier waarop jullie naar school gaan.

a Maak met het beelddiagram een frequentietabel.

b Maak bij de frequentietabel een kolom met relatieve frequenties.

c Maak een staafdiagram en een frequentiepolygoon met relatieve frequenties.

d Bereken de sectorhoeken van het cirkeldiagram.

e Welk voordeel hebben relatieve frequenties boven absolute frequenties?

f Doe zelf een onderzoekje naar de manier waarop je klasgenoten naar school gaan.

Opgave 2

Bekijk het frequentiepolygoon van de lengtes van negentig meisjes in de **Uitleg**.

a Welke klassenindeling is gebruikt? En welke klassenbreedte?

b Hoe kun je dit frequentiepolygoon omzetten naar een histogram?

c Hoe maak je een cumulatief frequentiepolygoon?

Je vindt de gegevens uit de tabel in het bestand **Lengtes van 90 meisjes**.

d Maak een relatief frequentiepolygoon met dezelfde klassenindeling als in de uitleg.

e Maak ook het cumulatief frequentiepolygoon.

Lengtes van 90 meisjes								
175	168	177	167	176	172	166	160	166
173	172	170	186	168	165	159	164	183
155	179	184	155	188	163	156	172	163
161	162	174	159	162	169	171	179	170
170	165	157	168	167	166	172	174	158
183	173	168	150	182	154	160	159	168
189	153	162	166	157	179	164	169	175
165	193	154	180	171	168	180	181	173
171	176	165	176	172	169	161	167	165
159	169	176	185	176	164	169	166	165

Figuur 5

Theorie en voorbeelden

Om te onthouden

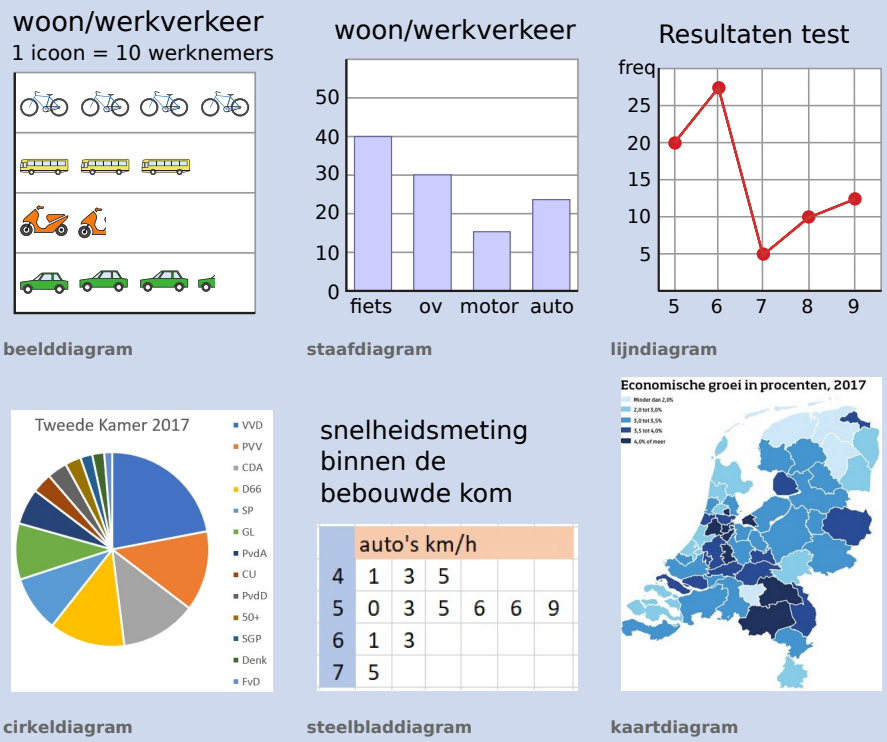

	auto's km/h					
4	1	3	5			
5	0	3	5	6	6	9
6	1	3				
7	5					

Figuur 6

Bij de analyse en presentatie van onderzoeksgegevens kun je vaak gebruikmaken van visuele weergaves. Een **diagram** is een grafische voorstelling van de (relatieve) frequenties van een statistische variabele.

Een **staafdiagram** en een **beelddiagram** geven de (relatieve) frequentie weer als staafhoogte of aantal afbeeldingen. Er is vaak ruimte tussen de staven.

Een **histogram** is een bijzonder staafdiagram. Je gebruikt het alleen voor een continue kwantitatieve variabele. De horizontale as is dan een getallenlijn. De staven staan tegen elkaar aan.

Een **lijndiagram** of **frequentiepolygoon** (polygoon = veelhoekig) ontstaat door in een histogram de middens van de bovenkanten van de staven te verbinden met lijnstukken en daarna de staven te verwijderen.

Het **steelbladdiagram** is een variant op de frequentietabel. Eigenlijk is het een frequentietabel en een histogram tegelijk, waarbij de afzonderlijke waarnemingen zichtbaar blijven.

Een **cirkeldiagram** laat relatieve frequenties zien als **sectorhoek**. De sectorhoek bereken je door de relatieve frequentie te vermenigvuldigen met 360°.

Een **cumulatieve frequentietabel** ontstaat wanneer frequenties eerst worden opgeteld. Een **cumulatief histogram** en een **cumulatief frequentiepolygoon** ontstaan door van een cumulatieve frequentietabel een histogram en frequentiepolygoon te maken. Bij het maken van de cumulatieve frequentiepolygoon verbind je de rechterbovenkanten van de staven.

Bij een diagram van een continue variabele en bij een diagram met een klassenindeling zet je de klassengrenzen links en rechts van het punt of de staaf. Anders (dus bij een discrete variabele zonder klassenindeling) staan de waarnemingsgetallen midden onder de punten of staven.

De grafische rekenmachine kent diverse statistische functies en diagrammen, maar bij grote datasets kun je beter werken met computerprogramma's zoals Excel. Zie het **Practicum**.

Het Engelse woord voor diagram is ‘chart’ of een ‘graph’. De bijbehorende diagrammen zijn dan bar graph, line graph en pie graph of pie chart.

Voorbeeld 1

Bekijk het diagram waarin de variabele ‘lengte van basketballers’ is weergegeven. De variabele is kwantitatief. Daarom is de variabele in beeld gebracht met een histogram, de staven zijn tegen elkaar aan getekend. De volgorde van de staven ligt vast.

Bekijk ook het diagram met percentages allochtonen per stad in een aantal jaren. Dit is een bijzonder diagram, want er zijn eigenlijk twee variabelen in verwerkt: *het jaar* (kwantitatief) en *de stad* (kwalitatief). Het diagram is dan ook een combinatie van een staafdiagram en een histogram. Je mag de staven van de jaren niet verwisselen. Je kunt de steden onderling wel verwisselen.

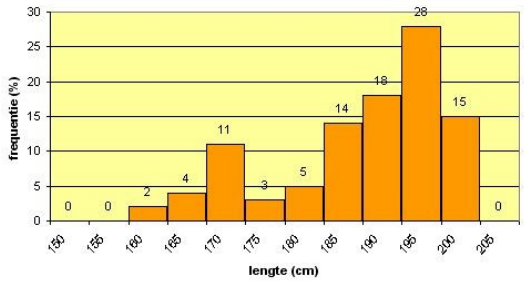

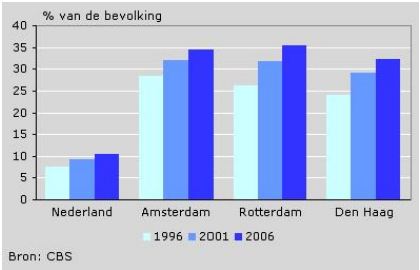

Figuur 7

Waarom mag je in het staafdiagram de staven onderling verwisselen en in het histogram niet?

Antwoord

De variabelen in het staafdiagram zijn kwalitatief. Onderling verwisselen van staven bij een kwalitatieve variabele maakt niet uit. Maar de variabele lengte (cm) in het histogram is kwantitatief en loopt op van de kleinste lengte naar de langste lengte. Omdat de variabele op de horizontale as oploopt vanaf 0, kun je de bij de lengte behorende staven niet verwisselen.

Opgave 3

Bekijk **Voorbeeld 1**.

a Wat is het verschil tussen een histogram en een staafdiagram?

b Welke extra afleesmogelijkheid is vaak waardevol bij histogrammen en hun bijbehorende frequentiepolygoon?

c Wat kun je uit een steelbladdiagram wel aflezen, maar uit het bijbehorende histogram niet?

Opgave 4

Dit is een deel van de dienstregeling van een busdienst. Het is een steelbladdiagram.

a Schrijf de frequentie per heel uur in een frequentietabel.

b Maak een histogram met het aantal busritten per uur.

c Welke informatie staat wel in een steelbladdiagram en niet in een histogram?

d Welke informatie staat zowel in een steelbladdiagram als in een histogram?

e Waarom maak je bij elk onderzoek niet altijd een steelbladdiagram in plaats van een histogram?

maandag t/m vrijdag					
05					
06	17	47			
07	17	32^{e}	47		
08	02^{e}	17	32^{e}	47	
09	02^{e}	17	28^{d}	47	58^{d}
10	17	28^{d}	47	58^{d}	
11	17	28^{d}	47	58^{d}	
12	17	28^{d}	47	58^{d}	
13	17	28^{d}	43	58^{be}	
14	13	28^{e}	43	58^{be}	
15	13	28^{e}	43	58^{be}	
16	13	28^{e}	43	58^{be}	
17	13	28^{e}	43	58^{e}	
18	13	50			
19	20^{ad}	50			
20	20^{ad}	50			
21	20^{ad}	50			
22	20^{ad}	50^{c}			
23	20^{ad}	50^{c}			
00	20^{e}	55^{d}			
01					

Figuur 8

Opgave 5

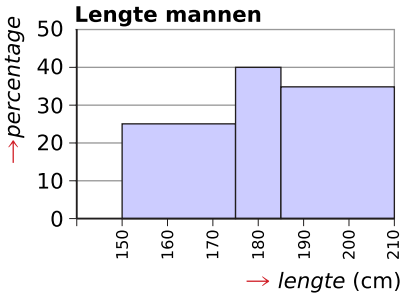

Figuur 9

Bekijk het histogram met de lengtes van een groep mannen. De klassenindeling in dit histogram voldoet niet aan de regels.

a Elk van de drie staven kun je met verticale lijntjes verdelen in staven van 5 cm breed. Leg uit waarom het histogram dan niet meer de juiste weergave van de lengtes van deze groep mannen weergeeft.

b Maak met de gegevens die je uit het gegeven histogram hebt, een correcte versie van dit histogram.

Voorbeeld 2

Maak een histogram en een frequentiepolygoon van de relatieve frequenties bij de variabele *levendgeborenen naar leeftijd moeder*.

levendgeboren naar leeftijd moeder	2003
klasse	frequentie
tot 15 jaar	0
15 - 19 jaar	2182
20 - 24 jaar	17383
25 - 29 jaar	49344
30 - 34 jaar	79001
35 - 39 jaar	39665
40 - 44 jaar	6225
45 - 49 jaar	217
	194017

Figuur 10

Antwoord

Maak eerst de lijst met relatieve frequenties.

klasse		*freq.*	*rel. freq. (%)*
1	15 – 19 jaar	2182	1,1
2	20 – 24 jaar	17383	9,0
3	25 – 29 jaar	49344	25,4
4	30 – 34 jaar	79001	40,7
5	35 – 39 jaar	39665	20,4
6	40 – 44 jaar	6225	3,2
7	45 – 49 jaar	217	0,1
	totaal	194017	100

Tabel 1

Maak vervolgens het histogram en de frequentiepolygoon. Bekijk het resultaat.

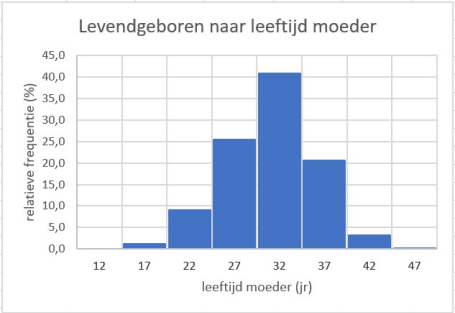

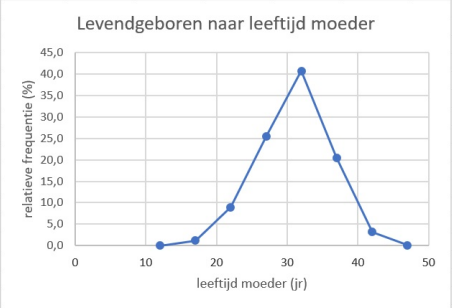

Figuur 11

Merk op dat Excel eigenlijk geen histogram kan tekenen. Je maakt een staafdiagram dat zo veel mogelijk op een echt histogram lijkt. Het verschil is dat op de horizontale as de klassenmiddens staan.

Opgave 6

Bekijk in **Voorbeeld 2** het overzicht van levendgeborenen naar leeftijd van de moeder in 2003. Maak zelf (met de grafische rekenmachine of met Excel) het histogram en de polygoon van de relatieve frequenties bij deze klassenindeling van levendgeborenen naar leeftijd van de moeder.

Voorbeeld 3

Maak een cumulatief relatief frequentiepolygoon bij de klassenindeling van de variabele *levendgeboren naar leeftijd moeder*.

levendgeboren naar leeftijd moeder	2003
klasse	**frequentie**
tot 15 jaar	0
15 - 19 jaar	2182
20 - 24 jaar	17383
25 - 29 jaar	49344
30 - 34 jaar	79001
35 - 39 jaar	39665
40 - 44 jaar	6225
45 - 49 jaar	217
	194017

Figuur 12

Antwoord

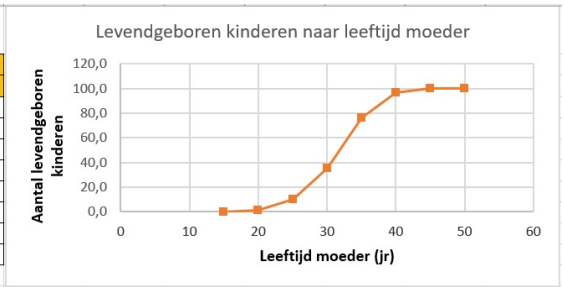

Figuur 13

Maak eerst de lijst met relatieve frequenties en cumulatieve relatieve frequenties. In Excel gaat dat heel gemakkelijk. Maak vervolgens een lijst met rechterklassengrenzen. Nu ga je geen lijndiagram maken, maar je kiest voor spreiding en je maakt een lijngrafiek. Bekijk het resultaat.

(Excel kan eigenlijk geen cumulatief histogram tekenen en ook geen cumulatief frequentiepolygoon. Je maakt een grafiek die zo veel mogelijk op een frequentiepolygoon lijkt.)

levendgeboren naar leeftijd moeder	2003			
		X-as		Y-as
klasse	**frequentie**	**rechtergrens**	**cum.freq.**	**cum.freq.(%)**
tot 15 jaar	0	15	0	0,0
15 - 19 jaar	2182	20	2182	1,1
20 - 24 jaar	17383	25	19565	10,1
25 - 29 jaar	49344	30	68909	35,5
30 - 34 jaar	79001	35	147910	76,2
35 - 39 jaar	39665	40	187575	96,7
40 - 44 jaar	6225	45	193800	99,9
45 - 49 jaar	217	50	194017	100,0
	194017			

Opgave 7

Bekijk **Voorbeeld 3**. Maak het histogram en het cumulatieve relatieve frequentiepolygoon bij deze klassenindeling van levendgeborenen per leeftijd van de moeder (bijvoorbeeld met Excel).

Opgave 8

Bekijk de gegevens over het verbruik van energie in 1998. Het verbruik is gegeven in PJ (1 PJ = 1 petajoule = 10^{15} joule).

1998	*aantal PJ*	*percentage* (%)	*graden* (°)
aardgas	1284	48,8	
aardolie	939		
steenkool	347		
overige	63		
totaal	2633	100	360

Tabel 2

a Bereken de procentuele verhoudingen tussen aardgas, aardolie, steenkool en overige in 1998.

b Maak een cirkeldiagram voor het energieverbruik in het jaar 1998.

In de tabel zie je het verbruik in PJ in de loop van de jaren.

kalenderjaar	*aardgas*	*aardolie*	*steenkool*	*overige*
1998	1284	939	347	63
2000	1469	1073	332	105
2001	1508	1113	351	106
2002	1500	1118	355	104
2003	1481	1194	370	112

Tabel 3

c Teken een nieuw cirkeldiagram voor de onderlinge verhoudingen tussen aardgas, aardolie, steenkool en overige voor het jaar 2003 met behulp van deze tabel.

d Vergelijk de procentuele verhouding tussen aardgas, aardolie, steenkool en overige van de jaren 1998 en 2003. Wat valt je op?

Verwerken

Opgave 9

Bekijk de opbouw van de benzineprijs van Euro 95 volgens de Bovag.

a Hoeveel procent is de bruto winstmarge voor het tankstation volgens de Bovag?

b Geef de opbouw weer in een cirkeldiagram.

c Wat zal de Bovag zeggen als consumenten klagen over de hoge benzineprijzen?

Opbouw benzineprijs Euro 95	
bedragen in eurocenten	
(Aan deze berekening kunnen geen rechten worden ontleend)	
Adviesprijs	*144*
Productprijs	45,3
Distributiekosten	6,8
Brutowinst oliemaatschappij	1,4
Bruto winstmarge tankstation	5
Accijns en heffingen	62,5
BTW	23

Figuur 14

Opgave 10

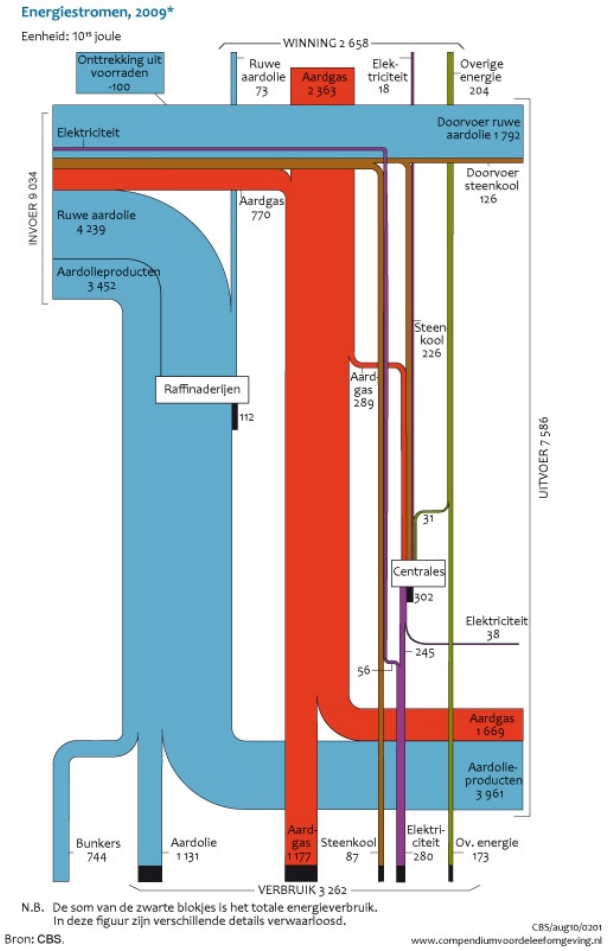

Figuur 15

Dit stroomdiagram geeft de energiebalans in 2009 van Nederland weer. Je ziet de hoeveelheid energie die Nederland opwekt en invoert. Je ziet ook de energie die we met z'n allen verbruiken of doorvoeren/uitvoeren naar het buitenland. De gebruikte eenheid is 10^{15} joule.

a Wat betekent het getal 2363 bij de aardgaswinning?

b Hoeveel joule energie is er in 2009 verbruikt door onze energiecentrales om elektriciteit op te wekken?

c Deze energiecentrales halen hun energie behalve uit aardgas en steenkool ook uit andere energiebronnen. Waaruit blijkt dat? En energiebronnen zijn dat?

d Hoeveel joule energie is er in Nederland in 2009 verbruikt?

e Hoeveel joule energie is er in Nederland in 2009 ingevoerd?

f Hoeveel joule energie is er als elektriciteit ingevoerd?

g Waarom was het vinden van aardgas in de Nederlandse bodem de afgelopen jaren zo belangrijk voor onze economie?

h Nederland kent ook opgeslagen energievoorraden. Waar zie je dat in het schema?

Opgave 11

Bekijk de frequentieverdeling van de weeklonen van 65 werknemers van een bedrijf.

a Bereken de relatieve frequenties bij deze tabel.

b Maak een staafdiagram van de frequenties en van de relatieve frequenties.

c Maak een frequentiepolygoon.

Het bedrijf neemt vijf extra werknemers in dienst. Zij krijgen een weekloon van € 835,00; € 1156,00; € 1345,00; € 1567,00 en € 1714,00.

d Pas de frequentietabel aan voor de zeventig werknemers.

e Teken een staafdiagram en een lijndiagram bij de nieuwe frequentietabel.

loon (€)	*aantal*
500– < 600	8
600– < 700	10
700– < 800	16
800– < 900	14
900– < 1000	10
1000– < 1100	5
1100– < 1200	2
totaal	65

Tabel 4

Opgave 12

Voor een toets kun je maximaal 100 punten scoren. Je ziet de scores van een groep van veertig personen.
59 – 57 – 53 – 60 – 63 – 58 – 77 – 33 – 50 – 59
58 – 75 – 62 – 54 – 53 – 78 – 59 – 68 – 65 – 62
57 – 60 – 80 – 47 – 90 – 30 – 60 – 35 – 57 – 87
63 – 65 – 63 – 58 – 65 – 70 – 73 – 58 – 63 – 55

a Deel deze scores in klassen in. Neem als laagste klasse 25– < 35. Maak een relatieve frequentietabel.

b Maak bij deze tabel een histogram van relatieve frequenties.

c Maak een frequentiepolygoon met de relatieve frequenties.

d Personen die 55 of meer punten hebben, scoren voldoende. Maak een cumulatief relatief frequentiepolygoon en bepaal hoeveel procent van deze groep voldoende heeft gescoord.

Opgave 13

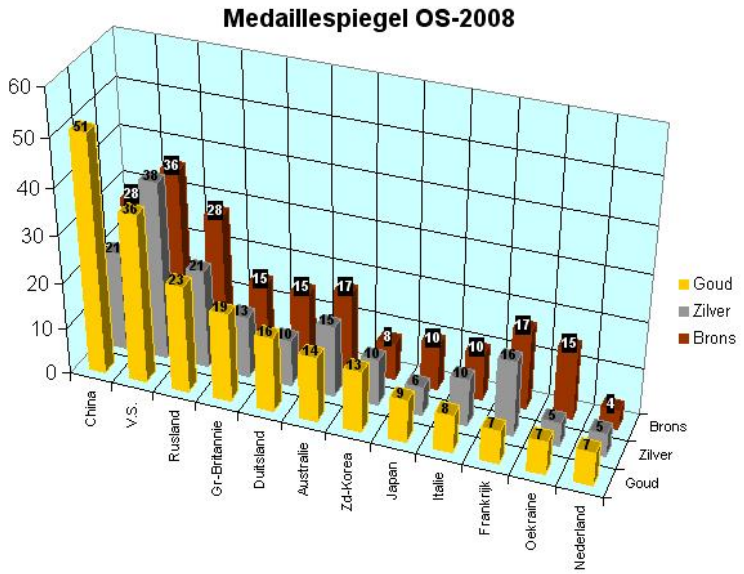

Figuur 16

Je ziet de medaillespiegel van de Olympische Spelen van 2008 in Beijng met de beste 12 landen.

a Wat geeft elke staaf in dit diagram weer?

b Waarom is een 3D-diagram hier handig? Wat staat er op elk van de assen weergegeven?

c Welk land heeft de meeste gouden medailles gewonnen?

d Welk land heeft de meeste zilveren medailles gewonnen?

e Welk land heeft totaal de meeste medailles gewonnen?

f Deze gegevens kun je ook in een gestapeld staafdiagram weergeven. Hoe ziet dat eruit? Wat is het voordeel en het nadeel?

g Bedenk een presentatie die alle gewenste informatie bevat en een duidelijk overzicht geeft.

Opgave 14

In de tabel zie je de behaalde cijfers voor een wiskundetoets door twee parallelklassen.

cijfers klas A						cijfers klas B				
6,7	6,4	4,9	3,8	4,0		4,0	6,2	4,9	3,9	5,9
5,6	5,8	6,8	8,2	4,7		7,3	4,7	6,7	7,6	9,4
3,4	8,5	4,1	6,9	7,3		8,3	5,7	7,2	8,7	7,1
6,1	7,5	6,7	6,2	3,4		7,0	6,5	7,4	5,0	4,8
7,9	4,5	8,3				7,7	6,5	4,9	8,8	6,3

Tabel 5

a Verwerk de resultaten van beide klassen in één frequentietabel waarin de resultaten van beide klassen gescheiden blijven en teken het bijbehorende staafdiagram. Kies een klassenbreedte van 0,5.

b Om een overzicht te krijgen van hoe de toets gemaakt is, kun je de resultaten verwerken in een steelbladdiagram. Doe dat.

c Om het verschil tussen beide klassen te onderzoeken, kun je de resultaten verwerken in een dubbel steelbladdiagram. Doe dat.

d Noem enkele voordelen die het steelbladdiagram heeft boven een frequentietabel en een histogram.

Opgave 15

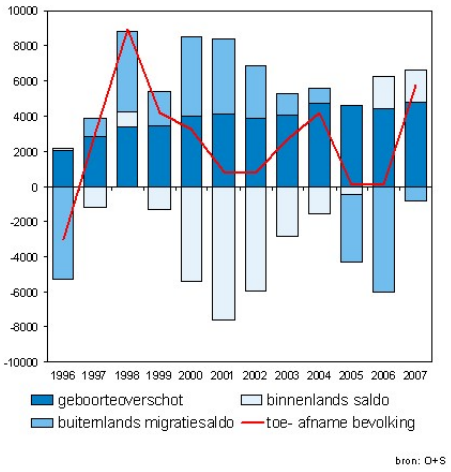

Figuur 17

Je ziet informatie over de bevolking van Amsterdam.

a Welke diagrammen herken je in de figuur?

b Wat betekenen de variabelen *geboorteoverschot*, *buitenlands migratiesaldo* en *binnenlands saldo*?

c Wat is de bevolkingstoename van Amsterdam in 2004 ongeveer? Geef voor dat jaar het *geboorteoverschot*, het *buitenlands migratiesaldo* en het *binnenlands saldo*.

d Het migratiesaldo zit soms boven en soms onder de nullijn. Leg uit wat dat betekent.

e Aan het lijndiagram zie je dat in 2007 de Amsterdamse bevolking met ongeveer 6000 personen is toegenomen. Laat zien hoe je dit kunt berekenen met het staafdiagram.

Toepassen

In 1951 verscheen bij uitgeverij Stafleu in Leiden het boek ‘De Juiste Maat’, met als ondertitel ‘Lichaamsafmetingen van Nederlandse vrouwen als basis voor een nieuw maatsysteem voor damesconfectiekleding’. Auteurs van dit boek waren J. Sittig, Adviesbureau voor Toegepaste Statistiek, en prof. dr. H. Freudenthal, Rijksuniversiteit Utrecht. Het onderzoek was gehouden in opdracht van N.V. Magazijn De Bijenkorf, Amsterdam. In het kader van dit onderzoek zijn bij 5001 vrouwelijke klanten van de Bijenkorf vijftien lichaamsmaten opgemeten. Vervolgens is gekeken welke van deze maten het meest bruikbaar zijn om een **maatsysteem voor kleding** op te baseren.

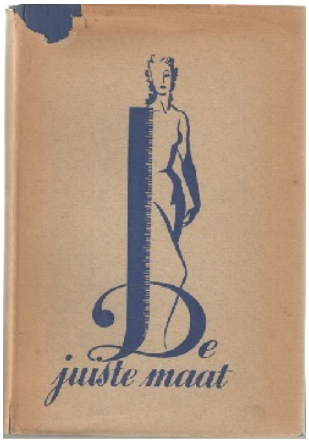

Figuur 18

Bekijk een deel van de uitkomst van het onderzoek in het bestand **Statistiek Bijenkorf 1947**.

Opgave 16

Bekijk bij **Toepassen** de gegevens over lengte en gewicht van de 5001 gemeten vrouwen.

a Om welk type statistische variabelen gaat het hier?

b Welke klassenindeling is er gebruikt voor de variabele *lengte*?
En voor de variabele *gewicht*?

c Maak een histogram van de relatieve frequenties van de lengtes van de vrouwen.
Wat valt op aan dit histogram?

d Hoeveel procent van de vrouwen heeft een lengte vanaf (afgerond) 1,56 m tot en met 1,68 m?

e Maak een histogram van de relatieve frequenties van de gewichten van de vrouwen.
Wat valt op aan dit histogram?

Testen

Opgave 17

Je ziet de omzet en de kosten van een bedrijf. Beiden zijn afgerond op veelvouden van € 5000.

a Teken de cumulatieve frequentiepolygonen van de omzet en van de kosten in één figuur. Nummer de maanden 1 tot en met 12.

b In welke maanden ligt het cumulatieve frequentiepolygoon van de kosten boven dat van de omzet?

c Wat betekent dit voor het bedrijf?

d Wat is het eindresultaat voor dit bedrijf over het hele jaar?

2017	*omzet in €*	*kosten in €*
jan	10000	550000
feb	15000	40000
mrt	20000	40000
apr	30000	40000
mei	50000	60000
jun	100000	75000
jul	300000	75000
aug	450000	75000
sep	150000	75000
okt	50000	40000
nov	30000	40000
dec	10000	40000

Tabel 6

Opgave 18

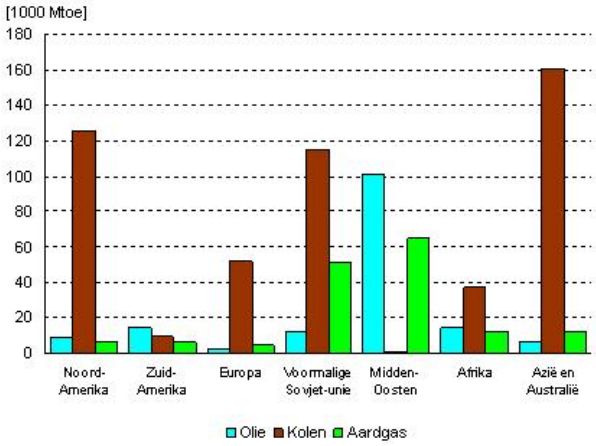

Figuur 19

Je ziet een staafdiagram van de wereldvoorraad olie, kolen en gas per regio per eind 2003.

Mtoe = miljoen ton olie-equivalenten = 41808 terajoules.

a Hoe zie je dat dit diagram geen histogram is?

b Waarom is een staafdiagram gemaakt en geen cirkeldiagram?

c Je ziet de bij het staafdiagram behorende data voor eind 2003 en eind 2002. Maak een cirkeldiagram voor de aardgasvoorraad per regio per eind 2003.

Wereld olie-, kolen- en gasvoorraden per regio per eind 2003						
Referentie: BP review of World Energy, BP						
	2002			2003		
[1000 Mtoe]	Olie	Kolen	Aardgas	Olie	Kolen	Aardgas
Noord-Amerika	6,4	126	6,6	8,9	126	6,6
Zuid-Amerika	14,1	9,8	6,5	14,3	9,8	6,5
Europa	2,7	59,6	5,3	2,3	51,6	5,1
Voormalige Sovjet-unie	10,3	36,8	10,9	12,2	115,2	50,9
Midden-Oosten	93,4	1,1	51,5	101,7	1,1	64,6
Afrika	10,6	107,2	50,7	14,3	36,9	12,4
Azië en Australië	5,2	160,6	11,6	6,7	160,6	12,1
Totaal	142,7	501,2	143	160,4	501,2	158,2

Figuur 20

d Welk soort diagram zou je maken als je de voorraden per regio per eind 2003 en per eind 2002 met elkaar wilt vergelijken?

(bron: energie.nl)

Practicum

Met de volgende practica kun je **de statistische functies van de grafische rekenmachine** doornemen. Onder andere staat er in hoe je gegevens in lijsten invoert en statistische diagrammen maakt.

- **Statistiek en de TI-84**
- **Statistiek en de TInspire**
- **Statistiek en de Casio**
- **Statistiek en de HPprime**
- **Statistiek en de NumWorks**

De **statistische functies van Excel** vind je in het volgende practicum. Er staat meer in dan op dit moment nodig is, maar onder andere kun je er nog eens in vinden hoe je diagrammen maakt.

- **Data presenteren**

© 2024

Deze paragraaf is een onderdeel van het Math4All wiskundemateriaal.

Math4All stelt het op prijs als onvolkomenheden in het materiaal worden gemeld en ideeën voor verbeteringen in de content of dienstverlening kenbaar worden gemaakt. Klik op in de marge bij de betreffende opgave. Uw mailprogramma wordt dan geopend waarbij het emailadres en onderwerp al zijn ingevuld. U hoeft alleen uw opmerkingen nog maar in te voeren.

Email: `f.spijkers@math4all.nl`

Met de Math4All Foliostraat kunnen complete readers worden samengesteld en toetsen worden gegenereerd. Docenten kunnen bij `a.f.otten@math4all.nl` een gratis inlog voor de maatwerkdienst aanvragen.